Adı: ..... Soyadı: .....

3. Aşağıdaki nesnelerin belirtilen sayı kadarını boyayalım.

45

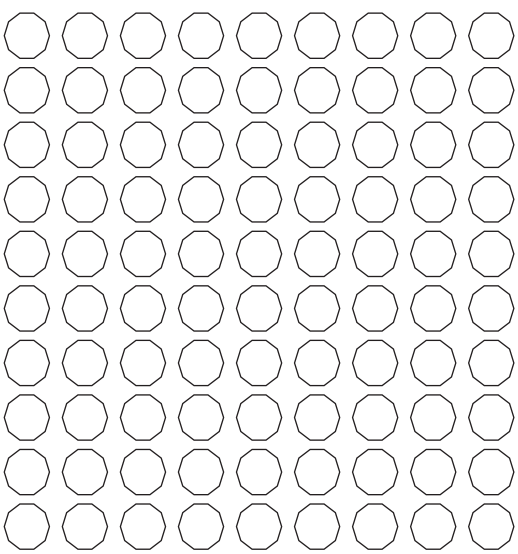

83

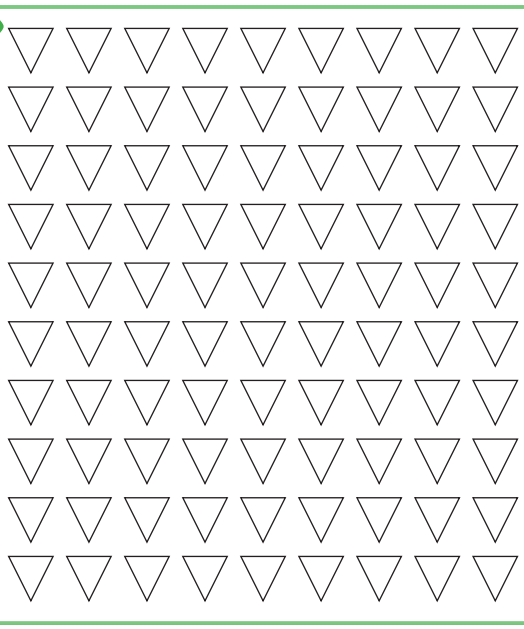

19

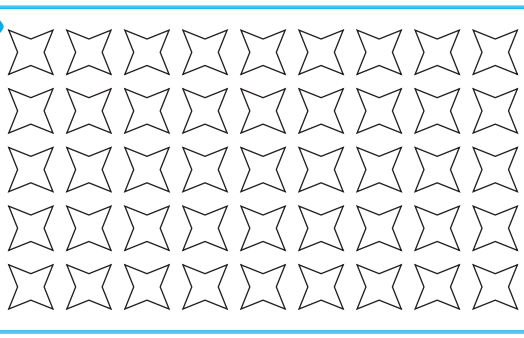

4.

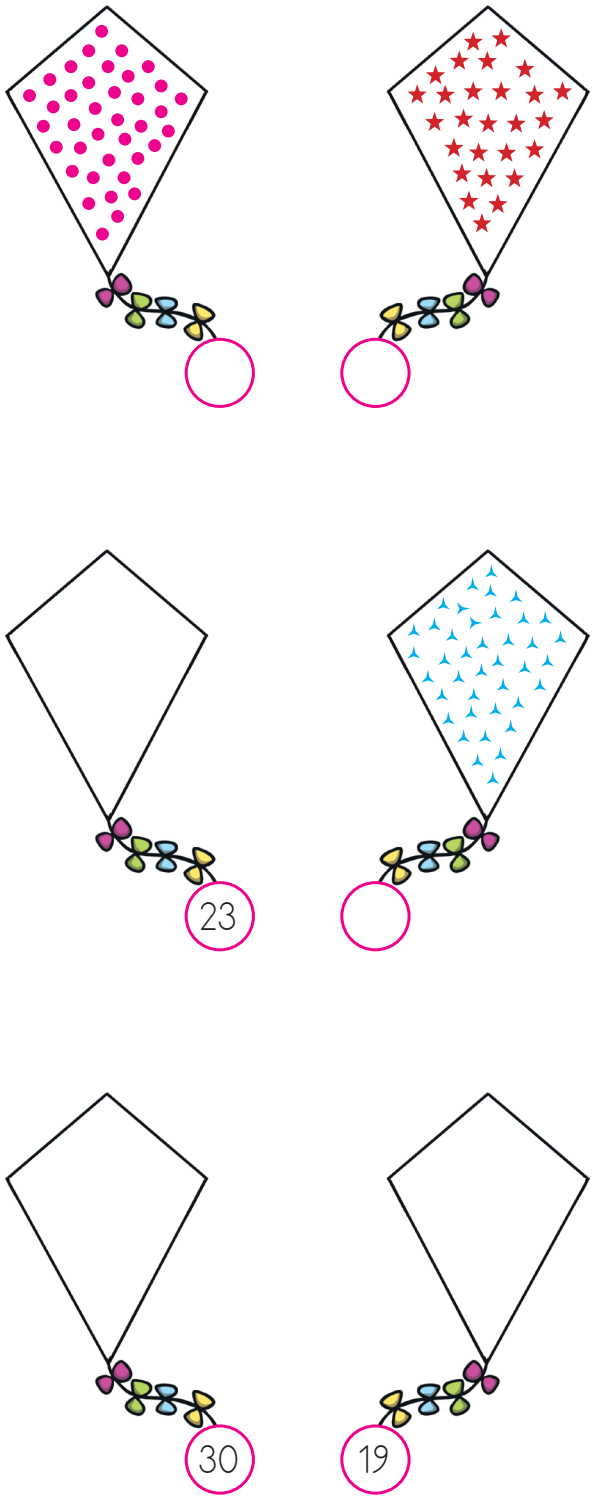

Uçurtmaların üzerindeki desenleri sayarak kuyruklarına yazalım. Deseni olmayan uçurtmaların desenlerini sayılarına uygun bir şekilde çizelim.

ilkokul1.com