Adı: ..... Soyadı: .....

1. Aşağıda verilen örüntüleri inceleyelim. Örüntünün kuralını belirleyip örüntüde verilmeyen sayıları yazalım. Daha sonra elmalar boyayalım.

5 8 11 ..... 17 Kural: .....

15 25 ..... 45 55 Kural: .....

1 3 5 .... Kural: .....

25 24 ..... 22 ..... Kural: .....

2. Aşağıda verilen örüntüleri dörder adım ilerletelim.

16 20 24 28 ....

46 45 44 43 ....

70 65 60 55 ....

18 22 26 30 ....

38 36 34 32 ....